Miejsce na naklejkę z kodem szkoły

dysleksja

MATERIAŁ DIAGNOSTYCZNY Z MATEMATYKI

POZIOM ROZSZERZONY

Czas pracy 180 minut

Instrukcja dla zdającego

1. Sprawdź, czy arkusz zawiera 12 stron (zadania 1 – 10). Ewentualny brak zgłoś przewodniczącemu zespołu nadzorującego.
2. Rozwiązania zadań i odpowiedzi zamieść w miejscu na to przeznaczonym.
3. W rozwiązaniach zadań przedstaw tok rozumowania prowadzący do ostatecznego wyniku.
4. Pisz czytelnie. Używaj długopisu/pióra tylko z czarnym tuszem/atramentem.
5. Nie używaj korektora, a błędne zapisy przekreśl.
6. Pamiętaj, że zapisy w brudnopisie nie podlegają ocenie.
7. Obok każdego zadania podana jest maksymalna liczba punktów, którą możesz uzyskać za jego poprawne rozwiązanie.
8. Możesz korzystać z zestawu wzorów matematycznych, cyrkla i linijki oraz kalkulatora.

Życzymy powodzenia!

Za rozwiązanie wszystkich zadań można otrzymać łącznie **50 punktów**

Wypełnia zdający przed rozpoczęciem pracy

PESEL ZDAJĄCEGO

Zadanie 1. (7 pkt)
Wyznacz dziedzinę funkcji

$$y=\sqrt{x^3-3x^2-4x+12}+\log_{5-x}\left(\frac{x-2}{5}+\frac{2x-4}{5}+\frac{3x-6}{5}+\ldots+\frac{10x-20}{5}\right).$$

Zadanie 2. (4 pkt)
Rozwiąż równanie

$$(\sqrt{2}x-\frac{1}{\sqrt{2}})^2+\left|2x^2-3x+1\right|=0$$

Zadanie 3. (6 pkt)
Dla jakiego parametru p iloczyn miejsc zerowych funkcji
$f(x) = x^2 + 3x - p^2 + 2p$
jest równy mniejszemu pierwiastkowi równania
$(3 - \frac{x}{2})(2x - p) = 0$.

Zadanie 4. (4 pkt)
Sinus pewnego kąta ostrego α, liczba 0,75 oraz cosinus tego samego kąta α tworzą w podanej kolejności ciąg geometryczny. Oblicz sumę $\sin\alpha+\cos\alpha$.

Zadanie 5. (6 pkt)
Różnica między drugim wyrazem ciągu geometrycznego a pierwszym wyrazem tego ciągu wynosi -6, a różnica między czwartym a pierwszym wyrazem tego ciągu jest równa -18. Oblicz trzeci wyraz tego ciągu.

Zadanie 6. (3 pkt)
Uzasadnij, że suma długości wysokości w dowolnym trójkącie jest mniejsza od jego obwodu.

Zadanie 7. (5 pkt)
Pole trapezu prostokątnego opisanego na okręgu wynosi 5, a jego obwód 10. Oblicz długość promienia okręgu.

Zadanie 8. (5 pkt)

Końcami odcinka są punkty o współrzędnych A=(-1;-2) oraz B=(3;6). Odcinek CD jest obrazem odcinka AB zarówno w jednokładności o środku S_1=(-5;2), jak i w jednokładności o środku S_2=(3;2).

Oblicz współrzędne jednego z końców odcinka CD oraz skalę jednokładności o środku S_2.

Zadanie 9. (5 pkt)

Spośród liczb $1^1, 2^2, 3^3, \ldots, 9^9$ wybieramy losowo trzy. Oblicz prawdopodobieństwo, że iloczyn tych liczb jest parzysty.

Zadanie 10.

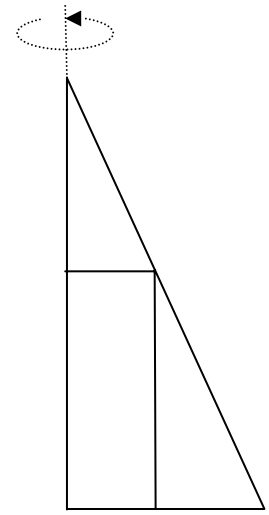

(5 pkt)
W trójkąt prostokątny o przyprostokątnych o długościach 2 i 4 wpisano prostokąt w ten sposób, że dwa jego boki leżą na przyprostokątnych trójkąta, a jeden z wierzchołków prostokąta leży na przeciwprostokątnej trójkąta. Prostokąt ten obraca się dookoła prostej, zawierającej dłuższą przyprostokątną trójkąta, tworząc walec. Oblicz, który z walców, otrzymanych w powyższy sposób, posiada największe pole powierzchni bocznej i oblicz jego objętość.

Brudnopis