Miejsce na naklejkę z kodem szkoły

dysleksja

MATERIAŁ DIAGNOSTYCZNY Z MATEMATYKI

POZIOM PODSTAWOWY

Czas pracy 120 minut

Instrukcja dla zdającego

1. Sprawdź, czy arkusz zawiera 13 stron (zadania 1 – 11). Ewentualny brak zgłoś przewodniczącemu zespołu nadzorującego.
2. Rozwiązania zadań i odpowiedzi zamieść w miejscu na to przeznaczonym.
3. W rozwiązaniach zadań przedstaw tok rozumowania prowadzący do ostatecznego wyniku.
4. Pisz czytelnie. Używaj długopisu/pióra tylko z czarnym tuszem/atramentem.
5. Nie używaj korektora, a błędne zapisy przekreśl.
6. Pamiętaj, że zapisy w brudnopisie nie podlegają ocenie.
7. Obok każdego zadania podana jest maksymalna liczba punktów, którą możesz uzyskać za jego poprawne rozwiązanie.
8. Możesz korzystać z zestawu wzorów matematycznych, cyrkla i linijki oraz kalkulatora.

Życzymy powodzenia!

Za rozwiązanie wszystkich zadań można otrzymać łącznie **50 punktów**

Wypełnia zdający przed rozpoczęciem pracy

PESEL ZDAJĄCEGO

Zadanie 1. (3 pkt)

Funkcje *f* i *g* dane są wzorami $f(x) = -3x^2 - x + 2$, $g(x) = -3x + 1$.

Wyznacz zbiór argumentów *x*, dla których funkcja *f* przyjmuje wartości większe od funkcji *g*.

Zadanie 2. (5 pkt)

Obroty pewnej firmy w pierwszych trzech kwartałach 2007 roku utworzyły ciąg geometryczny, a w ciągu ostatnich trzech kwartałów ciąg arytmetyczny. W drugim kwartale obroty firmy wynosiły 15 000zł, a w czwartym 22 500zł.

Oblicz średnie miesięczne obroty firmy.

Zadanie 3. (4 pkt)

Wyznacz dziedzinę funkcji *f* określonej wzorem $f(x) = \dfrac{\sqrt{3-2x}}{2x^3 - 5x^2 - 8x + 20}$.

Zadanie 4. (5 pkt)
Wierzchołek kąta znajduje się w punkcie *W=(0, 0)*, jedno z jego ramion leży na prostej $y=\frac{4}{3}x$, a drugie ramię przechodzi przez punkt *A=(4;-3)*. Punkt *P=(7,1)* należy do wnętrza tego kąta. Sprawdź rachunkowo, czy punkt *P* leży na dwusiecznej tego kąta.

Zadanie 5.

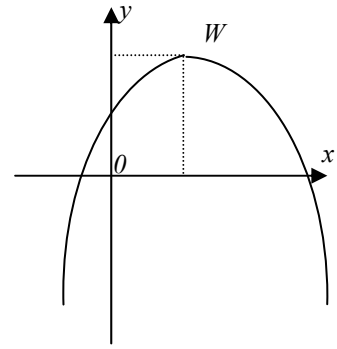

(5 pkt)

Wykorzystując poniższy szkic wykresu funkcji kwadratowej o równaniu $f(x)=ax^2+bx+c$, gdzie $a \neq 0$ określ znak następujących wyrażeń:

a) a
b) b
c) c
d) $\frac{ab-c}{bc}$
e) $4ac-b^2$

Zadanie 6. (5 pkt)
Co czwarta kula znajdująca się w urnie to kula biała, pozostałe mają kolor czarny lub niebieski. Losujemy jedną kulę. Prawdopodobieństwo wylosowania z urny kuli niebieskiej lub białej jest dwukrotnie mniejsze niż prawdopodobieństwo wylosowania kuli niebieskiej lub czarnej. Oblicz prawdopodobieństwo wylosowania kuli czarnej.

Zadanie 7. (3 pkt)
Rozwiąż równanie:

$$3^{21} \cdot x = \frac{9^{11} \cdot x - 27^{6}}{2}.$$

Zadanie 8. (5 pkt)

Obserwator stojący na płaskiej, poziomej powierzchni widzi pionową wieżę pod kątem 45^0, a po zbliżeniu się do niej o 20m pod kątem 60^0.

Oblicz wysokość wieży, wynik zaokrąglij do 1cm.

Zadanie 9. (4 pkt)
W wyniku tzw. złotego podziału odcinka otrzymuje się dwa nowe odcinki o tej własności, że stosunek krótszego z nich do dłuższego jest równy stosunkowi dłuższego z nich do całego odcinka.
Dokonano złotego podziału odcinka o długości d=1, oblicz długość krótszej części.

Zadanie 10.

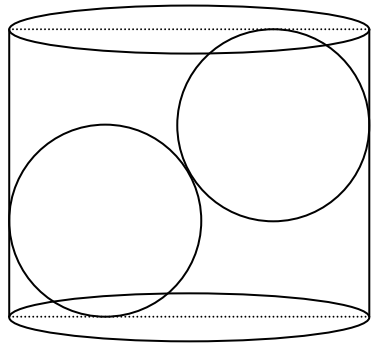

(6 pkt)
W pojemniku o kształcie walca o promieniu podstawy R=8 umieszczono dwie kule o promieniu r=5, w ten sposób, że są do siebie styczne i każda z nich dotyka powierzchni bocznej walca, jak na rysunku. Jaka co najmniej musi być wysokość pojemnika, aby kule całkowicie się w nim mieściły. Oblicz objętość tego walca.

Zadanie 11. (5 pkt)
Różnica kwadratów długości przekątnych trapezu prostokątnego wynosi 21, jego wysokość ma długość 4, a dłuższe ramię ma długość 5. Oblicz pole trapezu.