CENTRALNA KOMISJA EGZAMINACYJNA

Arkusz zawiera informacje prawnie chronione do momentu rozpoczęcia egzaminu.

Układ graficzny © CKE 2013

UZUPEŁNIA ZDAJĄCY

KOD **PESEL**

miejsce na naklejkę

EGZAMIN MATURALNY Z MATEMATYKI

POZIOM ROZSZERZONY

Instrukcja dla zdającego

1. Sprawdź, czy arkusz egzaminacyjny zawiera 20 stron (zadania 1–11). Ewentualny brak zgłoś przewodniczącemu zespołu nadzorującego egzamin.
2. Rozwiązania zadań i odpowiedzi wpisuj w miejscu na to przeznaczonym.
3. Pamiętaj, że pominięcie argumentacji lub istotnych obliczeń w rozwiązaniu zadania otwartego może spowodować, że za to rozwiązanie nie otrzymasz pełnej liczby punktów.
4. Pisz czytelnie i używaj tylko długopisu lub pióra z czarnym tuszem lub atramentem.
5. Nie używaj korektora, a błędne zapisy wyraźnie przekreśl.
6. Pamiętaj, że zapisy w brudnopisie nie będą oceniane.
7. Możesz korzystać z zestawu wzorów matematycznych, cyrkla i linijki oraz kalkulatora prostego.
8. Na tej stronie oraz na karcie odpowiedzi wpisz swój numer PESEL i przyklej naklejkę z kodem.
9. Nie wpisuj żadnych znaków w części przeznaczonej dla egzaminatora.

UZUPEŁNIA ZESPÓŁ NADZORUJĄCY

Uprawnienia zdającego do:

- ☐ dostosowania kryteriów oceniania
- ☐ nieprzenoszenia zaznaczeń na kartę

9 MAJA 2018

Godzina rozpoczęcia: 9:00

Czas pracy: 180 minut

Liczba punktów do uzyskania: 50

MMA-R1_1P-182

Zadanie 1. *(4 pkt)*

Rozwiąż równanie $3|x+2| = |x-3| + 11$.

Odpowiedź: .....

Wypełnia egzaminator	Nr zadania	1.
	Maks. liczba pkt	4
	Uzyskana liczba pkt	

Zadanie 2. *(5 pkt)*

Liczby a, b, c, spełniające warunek $3a+b+3c=77$, są odpowiednio pierwszym, drugim i trzecim wyrazem ciągu arytmetycznego. Ciąg $(a, b+1, 2c)$ jest geometryczny. Wyznacz liczby a, b, c oraz podaj wyrazy ciągu geometrycznego.

Odpowiedź: .....

Wypełnia egzaminator	Nr zadania	2.
	Maks. liczba pkt	5
	Uzyskana liczba pkt	

Zadanie 3. *(5 pkt)*

Dany jest czworokąt wypukły *ABCD*, w którym $|AD| = |AB| = |BC| = a$, $|\sphericalangle BAD| = 60^\circ$ i $|\sphericalangle ADC| = 135^\circ$. Oblicz pole czworokąta *ABCD*.

Odpowiedź: .....

Wypełnia egzaminator	Nr zadania	3.
	Maks. liczba pkt	5
	Uzyskana liczba pkt	

Zadanie 4. *(4 pkt)*

Z liczb ośmioelementowego zbioru $Z = \{1, 2, 3, 4, 5, 6, 7, 9\}$ tworzymy ośmiowyrazowy ciąg, którego wyrazy nie powtarzają się. Oblicz prawdopodobieństwo zdarzenia polegającego na tym, że żadne dwie liczby parzyste nie są sąsiednimi wyrazami utworzonego ciągu. Wynik przedstaw w postaci ułamka zwykłego nieskracalnego.

Odpowiedź: .....

Wypełnia egzaminator	**Nr zadania**	**4.**
	Maks. liczba pkt	**4**
	Uzyskana liczba pkt	

Zadanie 5.

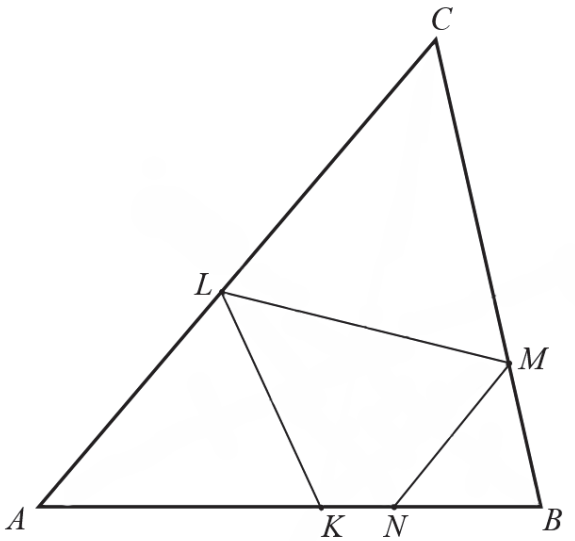

(3 pkt)

Trójkąt ABC jest ostrokątny oraz $|AC| > |BC|$. Dwusieczna d_C kąta ACB przecina bok AB w punkcie K. Punkt L jest obrazem punktu K w symetrii osiowej względem dwusiecznej d_A kąta BAC, punkt M jest obrazem punktu L w symetrii osiowej względem dwusiecznej d_C kąta ACB, a punkt N jest obrazem punktu M w symetrii osiowej względem dwusiecznej d_B kąta ABC (zobacz rysunek).

Udowodnij, że na czworokącie $KNML$ można opisać okrąg.

Zadanie 6. *(3 pkt)*

Udowodnij, że dla każdej liczby całkowitej k i dla każdej liczby całkowitej m liczba $k^3m - km^3$ jest podzielna przez 6.

Wypełnia egzaminator	Nr zadania	5.	6.
	Maks. liczba pkt	3	3
	Uzyskana liczba pkt		

Zadanie 7. *(4 pkt)*

Rozwiąż równanie $2\cos^2 x + 3\sin x = 0$ w przedziale $\left\langle -\frac{\pi}{2}, \frac{3\pi}{2} \right\rangle$.

Odpowiedź: .....

Zadanie 8. *(5 pkt)*

Liczba $\frac{2}{5}$ jest pierwiastkiem wielomianu $W(x) = 5x^3 - 7x^2 - 3x + p$. Wyznacz pozostałe pierwiastki tego wielomianu i rozwiąż nierówność $W(x) > 0$.

Odpowiedź: .....

Wypełnia egzaminator	Nr zadania	7.	8.
	Maks. liczba pkt	4	5
	Uzyskana liczba pkt		

Zadanie 9. *(6 pkt)*

Wyznacz wszystkie wartości parametru m, dla których równanie $x^2+(m+1)x-m^2+1=0$ ma dwa rozwiązania rzeczywiste x_1 i x_2 ($x_1 \neq x_2$), spełniające warunek $x_1^3+x_2^3>-7x_1x_2$.

Odpowiedź: .....

Wypełnia egzaminator	Nr zadania	9.
	Maks. liczba pkt	6
	Uzyskana liczba pkt	

Zadanie 10. *(6 pkt)*

Punkt $A=(7,-1)$ jest wierzchołkiem trójkąta równoramiennego ABC, w którym $|AC|=|BC|$. Obie współrzędne wierzchołka C są liczbami ujemnymi. Okrąg wpisany w trójkąt ABC ma równanie $x^2+y^2=10$. Oblicz współrzędne wierzchołków B i C tego trójkąta.

Odpowiedź: .....

Wypełnia egzaminator	Nr zadania	10.
	Maks. liczba pkt	6
	Uzyskana liczba pkt	

Zadanie 11. *(5 pkt)*

Przekrój ostrosłupa prawidłowego trójkątnego $ABCS$ płaszczyzną przechodzącą przez wierzchołek S i wysokości dwóch ścian bocznych jest trójkątem równobocznym. Krawędź boczna tego ostrosłupa ma długość $\frac{4\sqrt{3}}{3}$. Oblicz objętość tego ostrosłupa.

Odpowiedź: .....

Wypełnia egzaminator	Nr zadania	11.
	Maks. liczba pkt	5
	Uzyskana liczba pkt	

BRUDNOPIS *(nie podlega ocenie)*